<u>ÚSTÍ B, DÚ03b, 25.03.2018,</u>
<u>pěšcové koncovky – past</u>
(Biolek 008,4)

!!! Pod každý diagram napište první tah a jak partie dopadne !!!

první stránka ze tří

♔ ♙ :-)

♚ ♟ :-(

1.

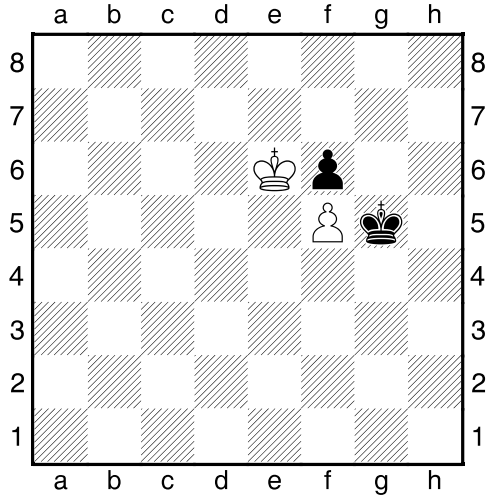

příklad Černý na tahu

2.

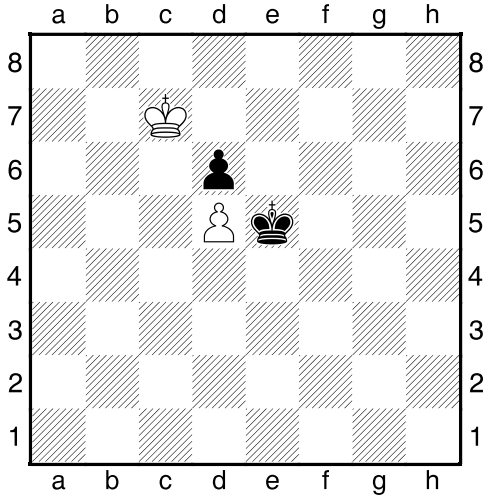

příklad Bílý na tahu

3.

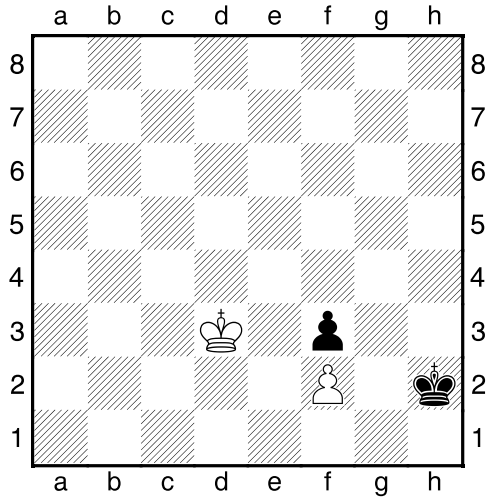

příklad Černý na tahu

4.

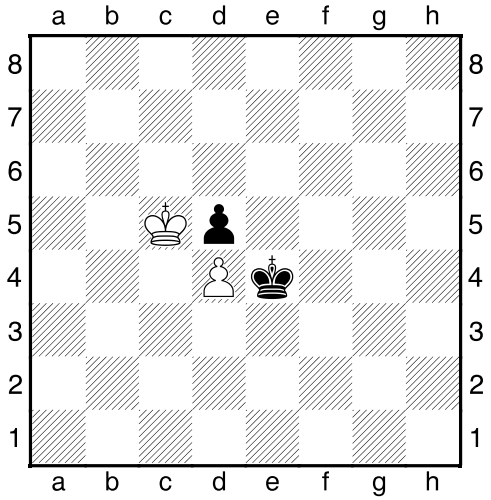

příklad Bílý na tahu

<u>ÚSTÍ B, DÚ03b, 25.03.2018,</u>
<u>pěšcové koncovky – past</u>
(Biolek 008,4)

!!! Pod každý diagram napište první tah a jak partie dopadne !!!

druhá stránka ze tří

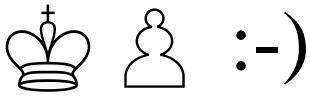

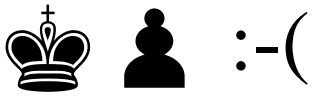

1.

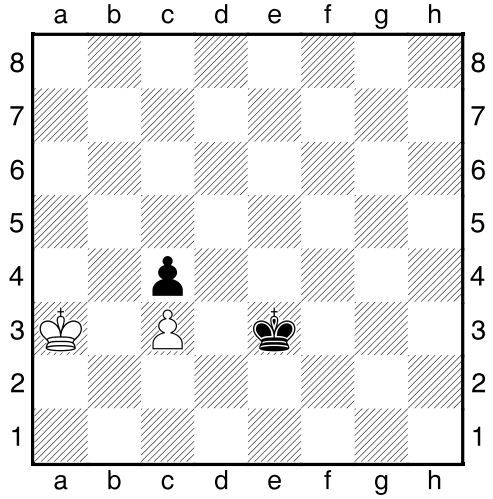

příklad Černý na tahu

2.

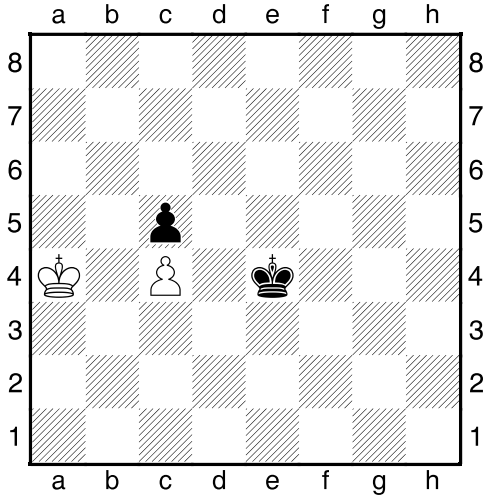

příklad Černý na tahu

3.

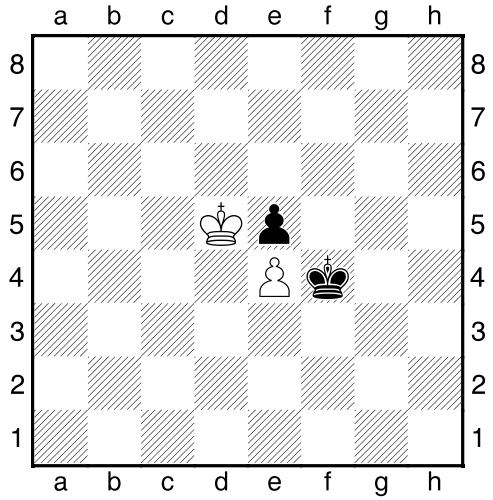

příklad Bílý na tahu

4.

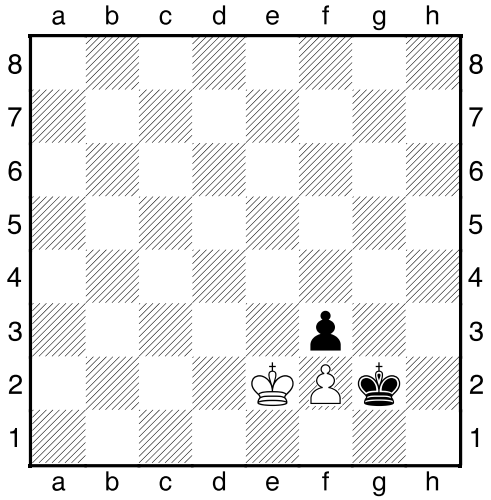

příklad Bílý na tahu

<u>ÚSTÍ B, DÚ03b, 25.03.2018,</u>
<u>pěšcové koncovky – past</u>
(Biolek 008,4)

!!! Pod každý diagram napište první tah a jak partie dopadne !!!

třetí stránka ze tří

♔ ♙ :-)

♔ ♟ :-(

1.

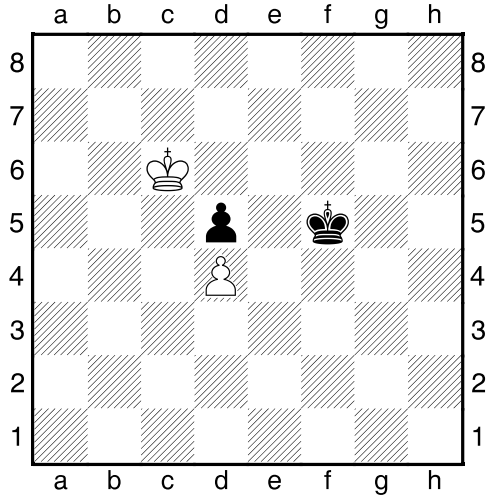

příklad Černý na tahu

2.

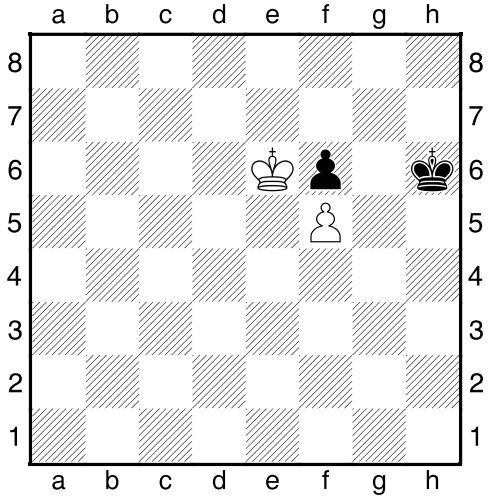

příklad Černý na tahu

3.

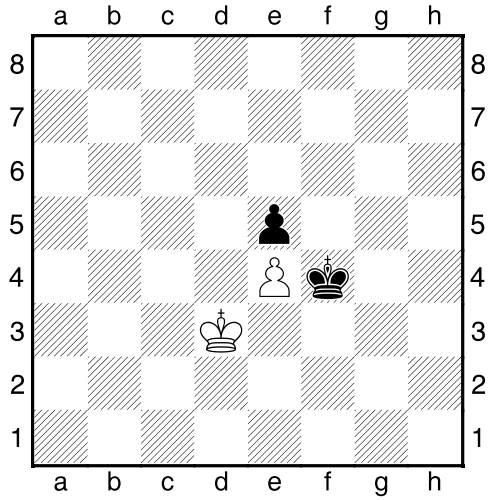

příklad Bílý na tahu

4.

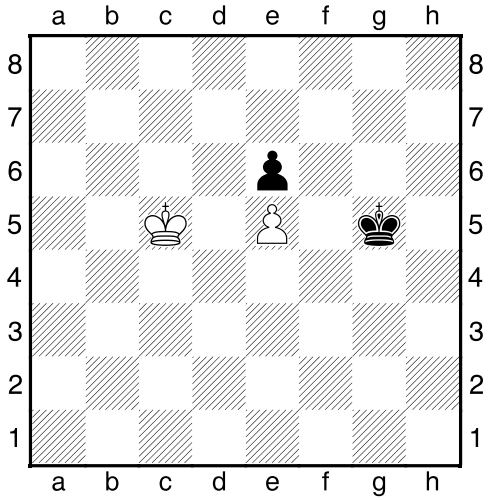

příklad Černý na tahu